1er Trimestre

Español

Trayecto 1 Otra vez 100

Por todos lados

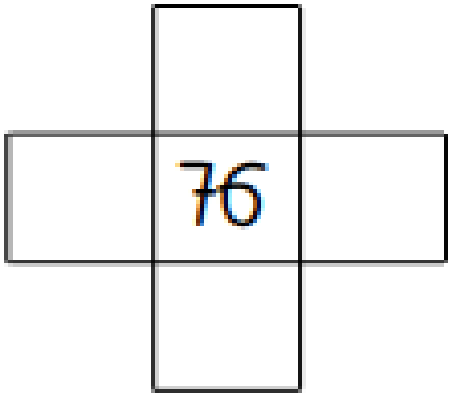

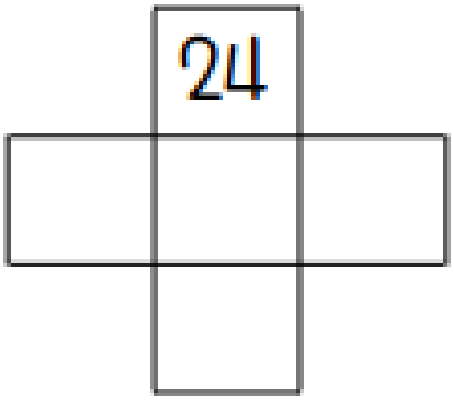

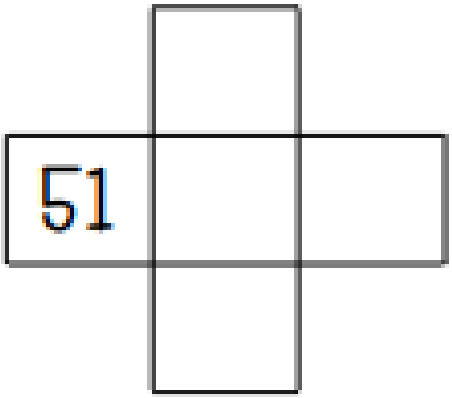

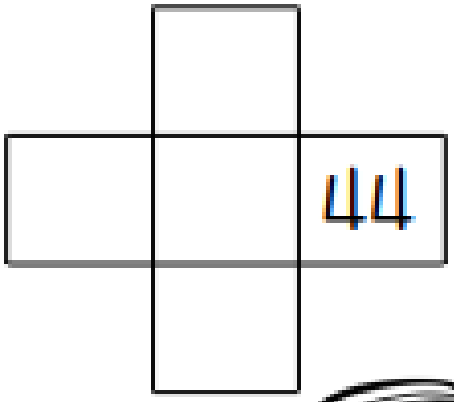

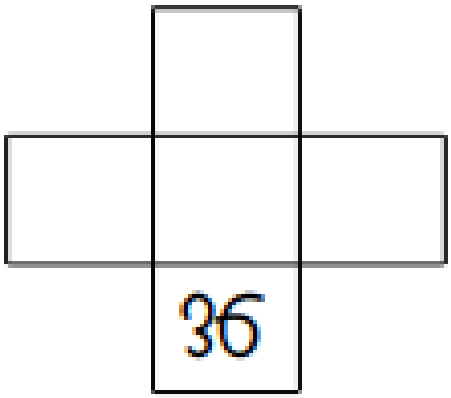

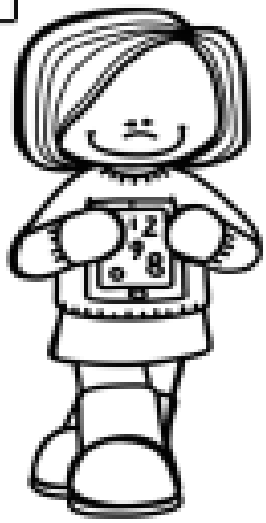

Completa el resto de los recuadros que hacen falta. Guíate de la página 59 de tu libro de matemáticas.

Mundo ABC

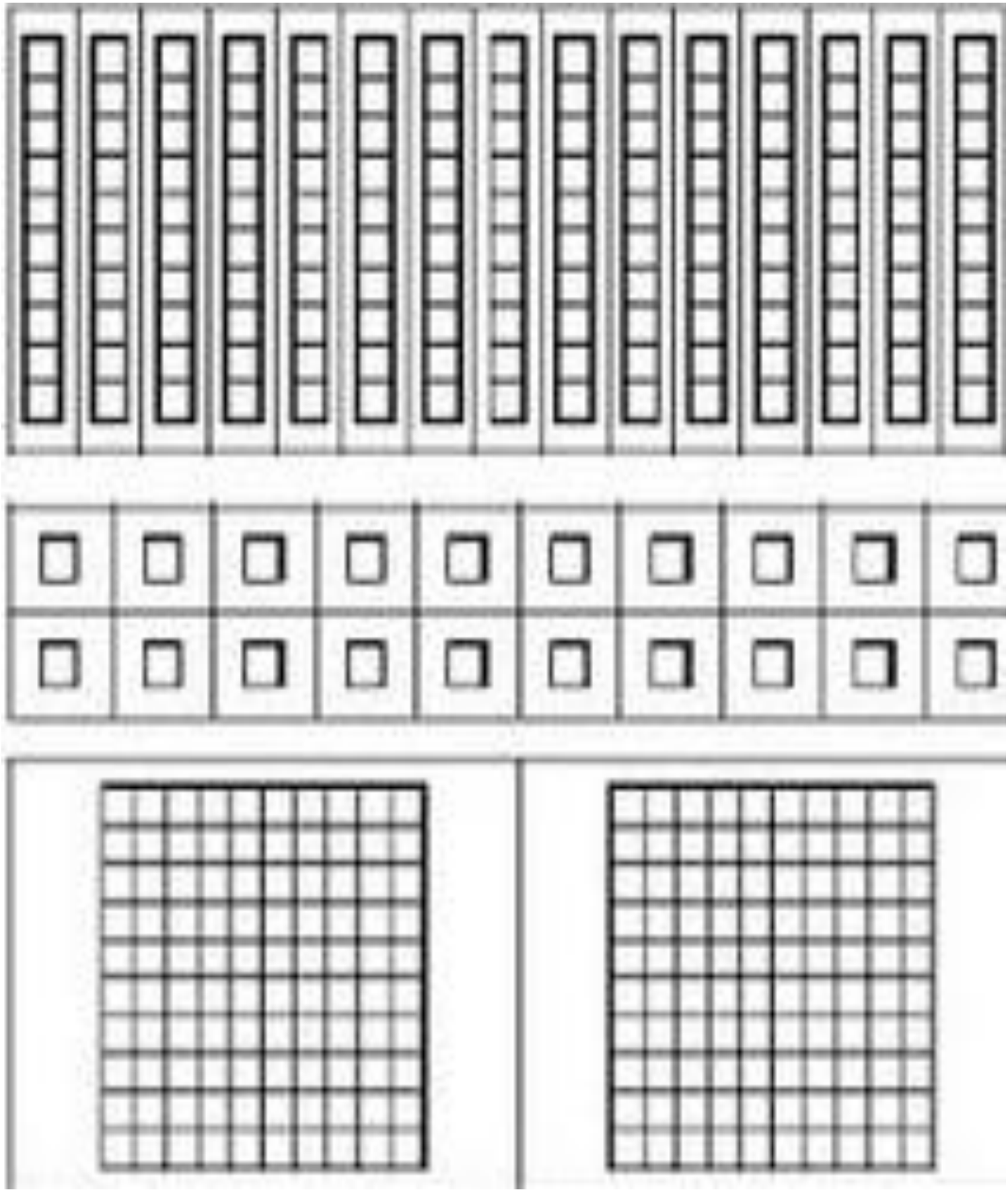

Anexo 2 / semana 12

ANEXO 3 / SEMANA 12

centenas	decenas	unidades

ANEXO 4 / SEMANA 12

Decenas y unidades

Nombre:_____

Cuentas las decenas y las unidades. Escribe los números.

Decenas	Unidades	Decenas	Unidades	
		3	3	33

Decenas	Unidades	Decenas	Unidades	

Decenas	Unidades	Decenas	Unidades	

Decenas	Unidades	Decenas	Unidades	

Material de Mundo ABC

AANEXO 5 / SEMANA 12

1er Trimestre

Español

Trayecto 1 Otra vez 100

Encierra las sumas que den como resultado el número 100.

25+75=

20+90=

50+50=

25+95=

30+70=

5+95=

40+70=

60+50=

20+80=

45+55=

15+85=

40+60=

35+65=

50+60=

90+20=

35+70=

90+10=

15+85=

Mundo ABC

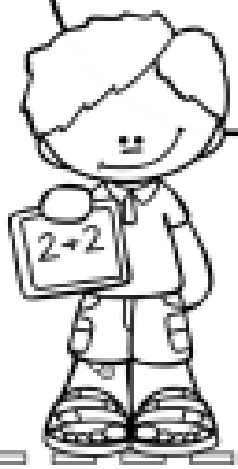

ANEXO 6 / SEMANA 12

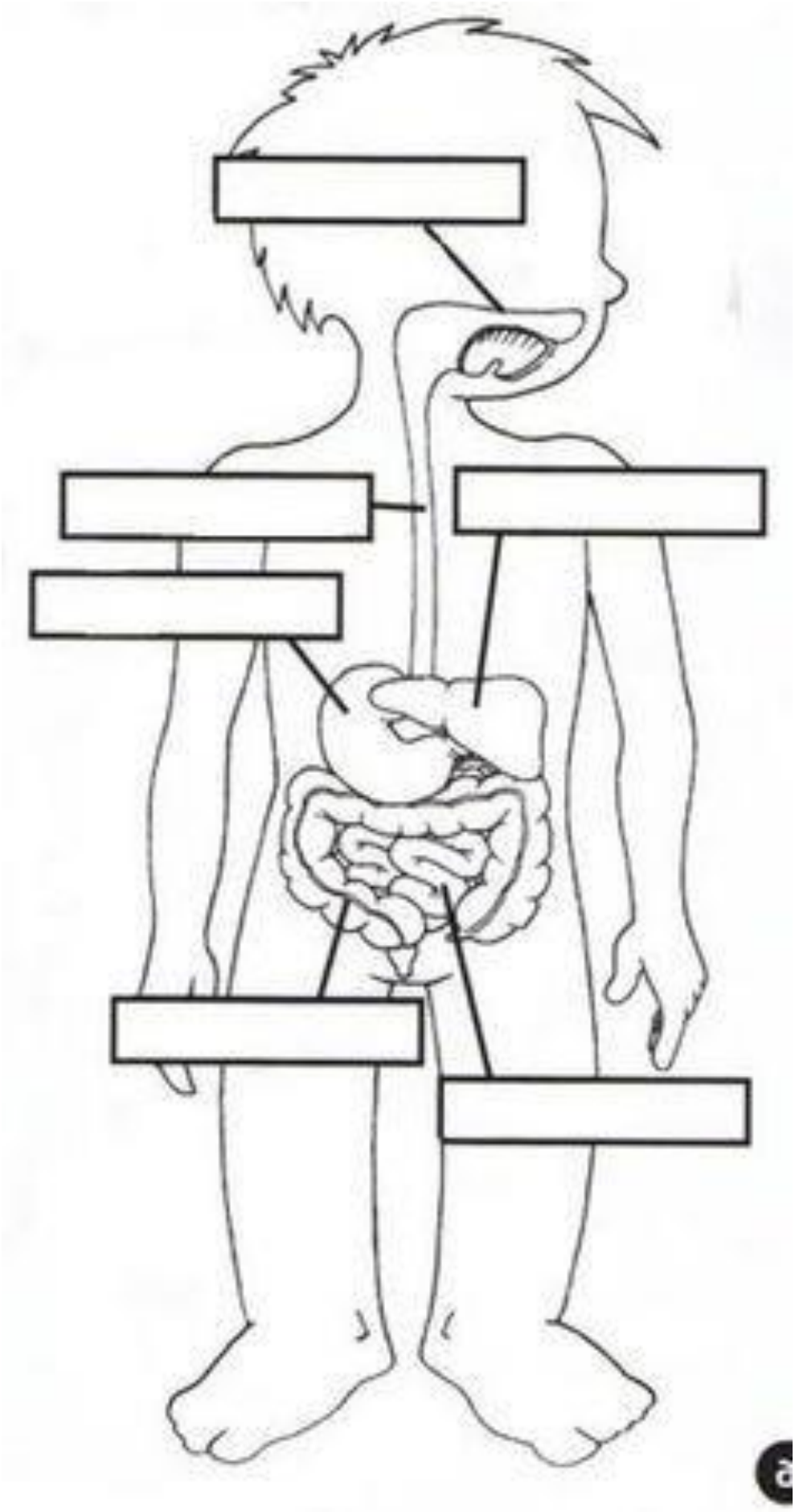