PRIMER GRADO

SEMANA 7 DEL 5 AL 9 DE OCTUBRE DE 2020

PLAN SEMANAL PRIMER BLOQUE	MATEMÁTICAS LUNES 5

Encierra la colección que tiene más y contesta.

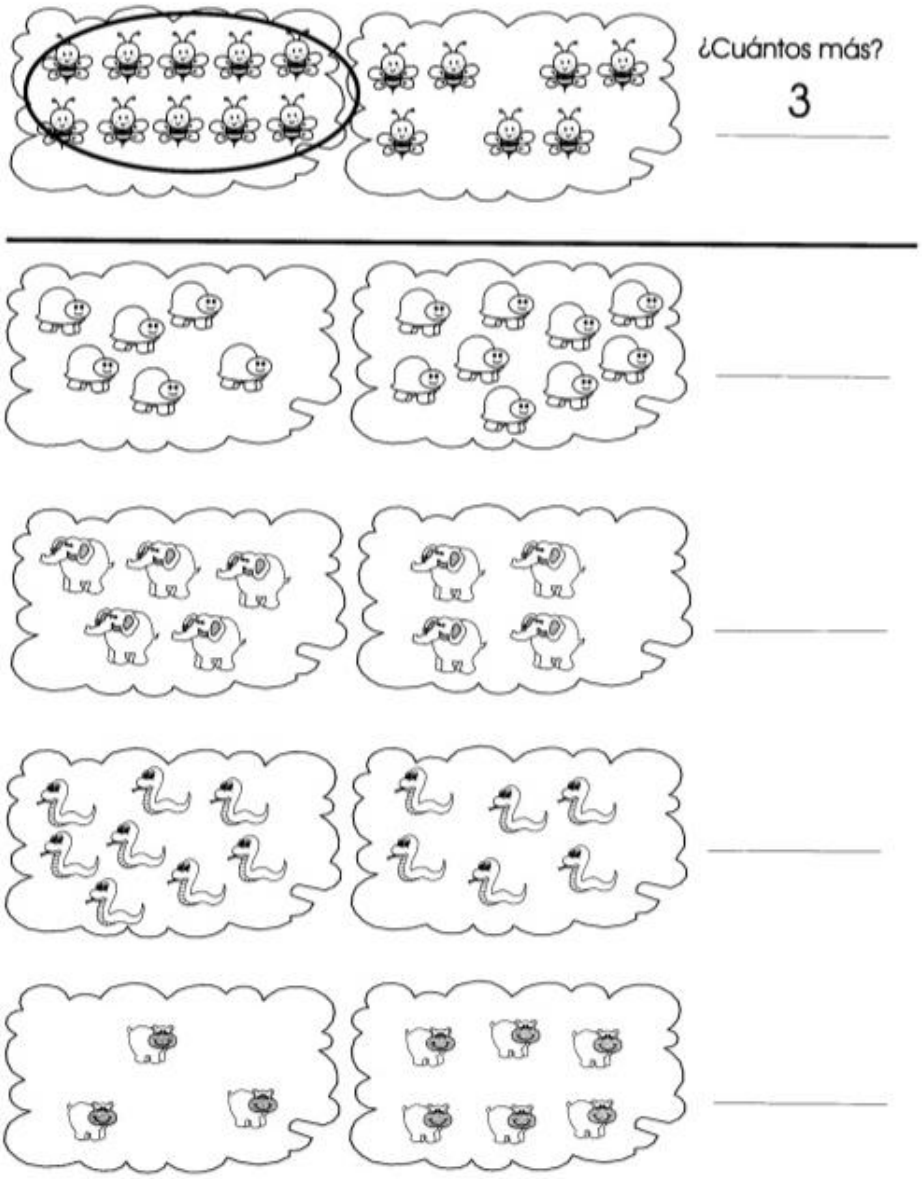

PLAN SEMANAL PRIMER BLOQUE	MATEMÁTICAS MARTES 6

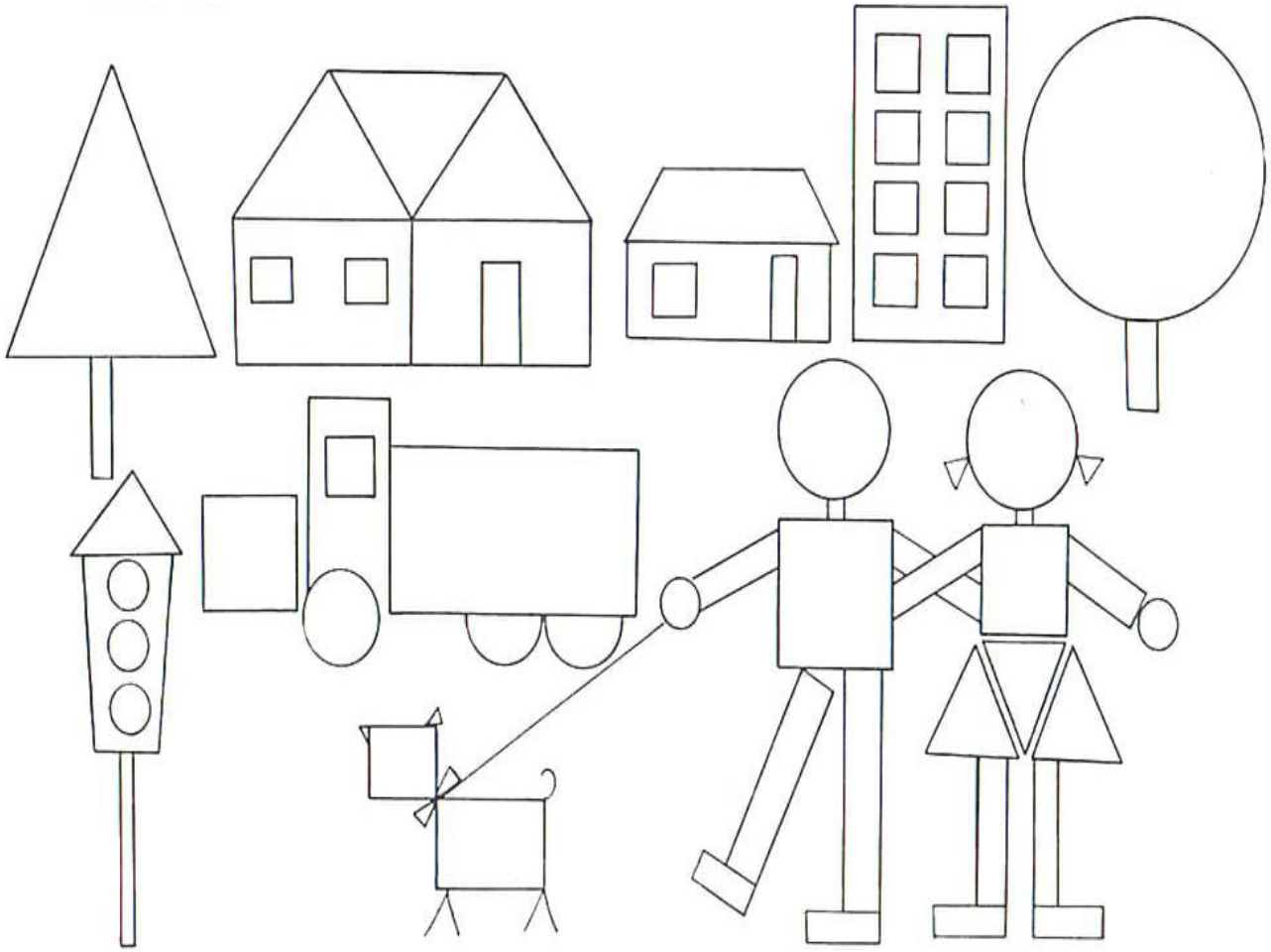

PLAN SEMANAL PRIMER BLOQUE	MATEMÁTICAS MIÉRCOLES 7

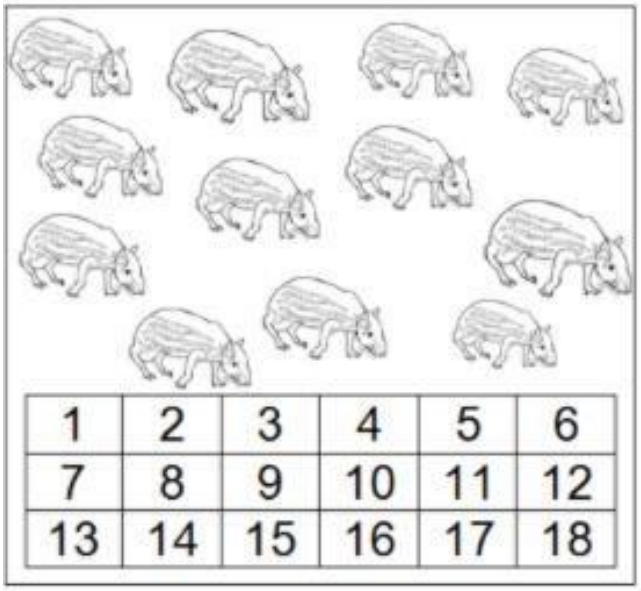

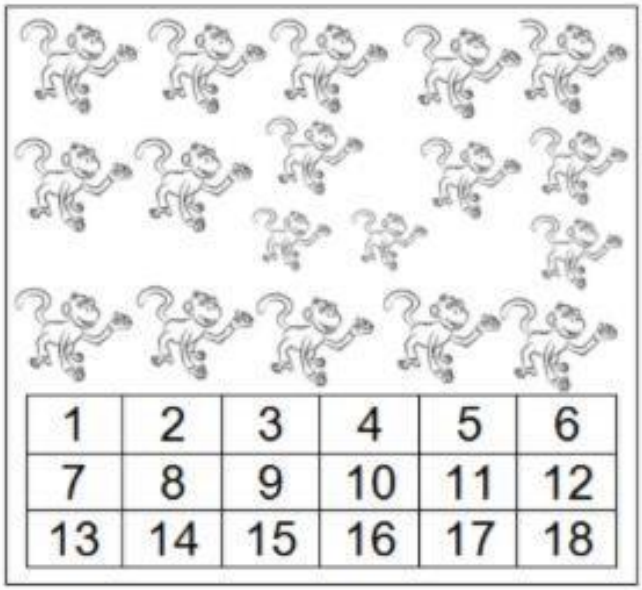

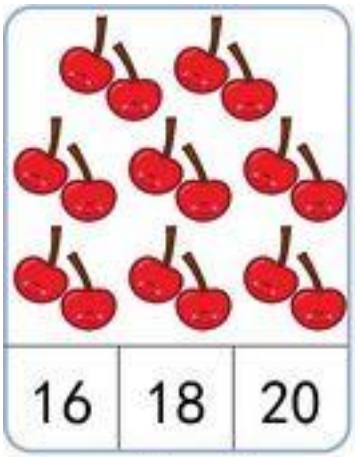

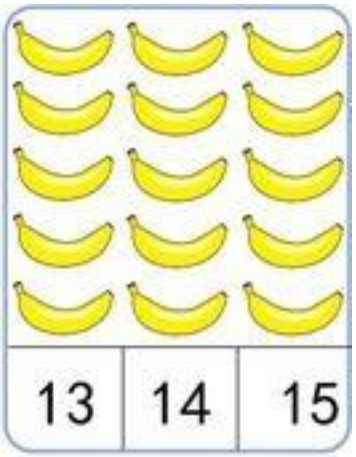

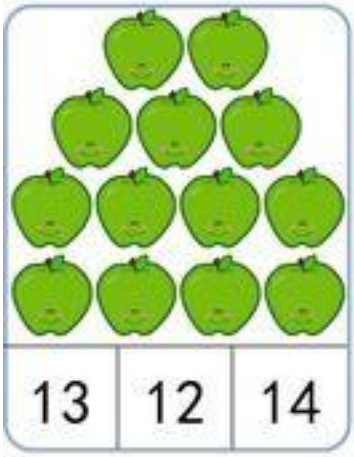

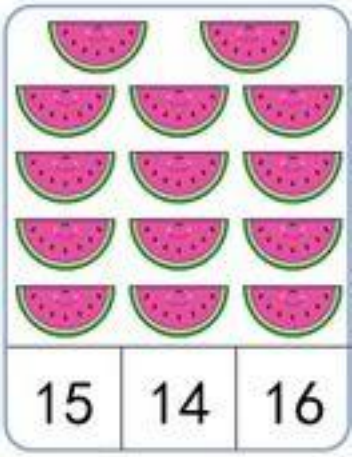

Cuenta los animales, encierra el número que indique cuántos son y colorea donde sean más animales.

© Sue's Study Room 2015

PLAN SEMANAL PRIMER BLOQUE	ESPAÑOL MIÉRCOLES 7

LAS BALLENAS

Las ballenas son cetáceos, igual que los _____

_____

Viven en _____

Nacen de _____

Algunos tipos de ballenas son _____

_____

Se alimentan de _____

PLAN SEMANAL PRIMER BLOQUE	MATEMÁTICAS VIERNES 9

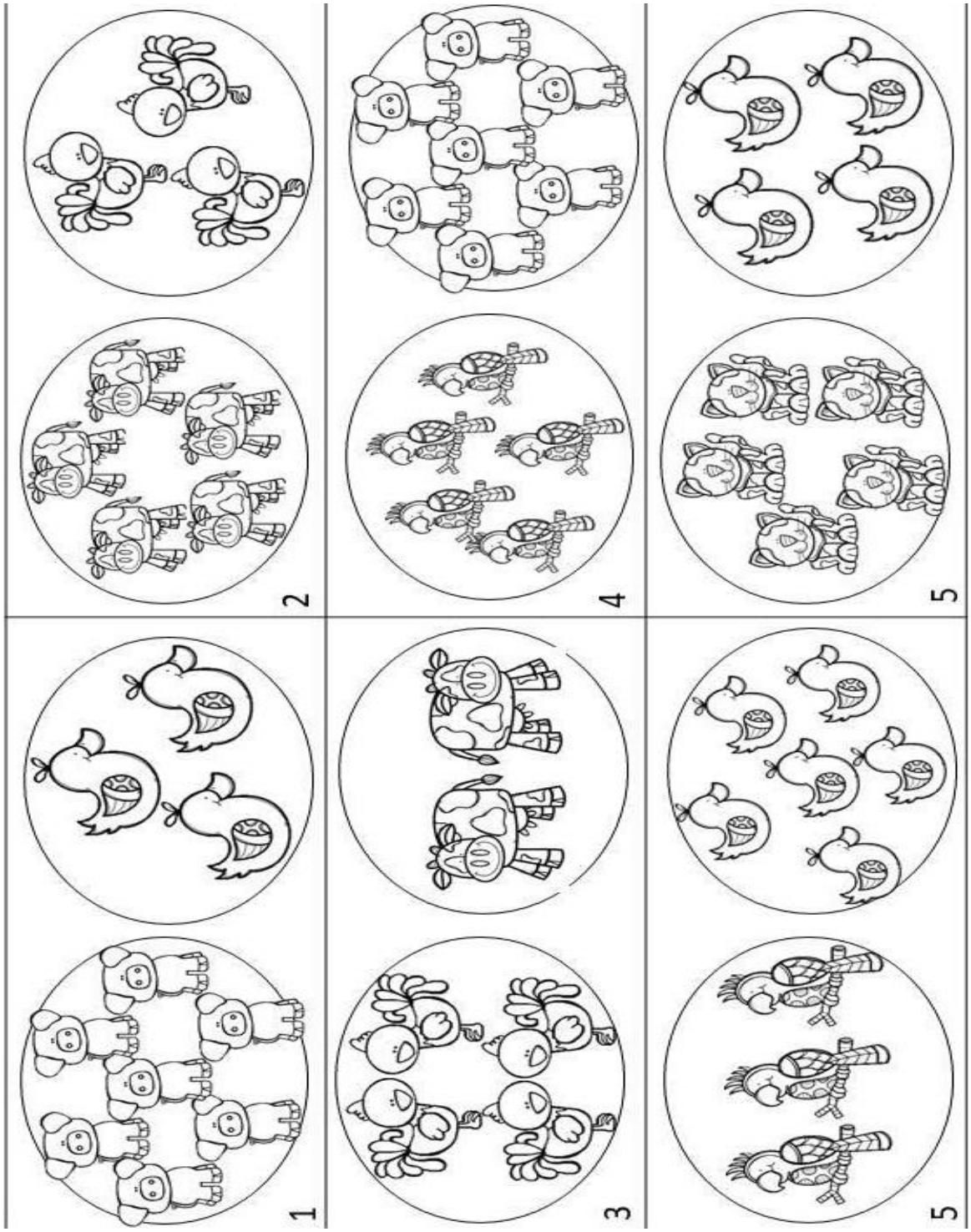

Observa las siguientes colecciones, cruza con rojo la colección que tiene más elementos e ilumina los elementos de la colección donde hay menos.

PLAN SEMANAL PRIMER BLOQUE	VIDA SALUDABLE VIERNES 9

HÁBITOS DE HIGIENE

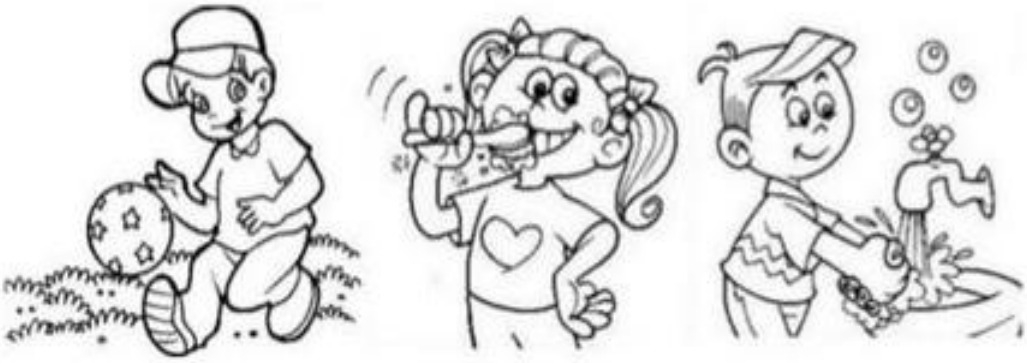

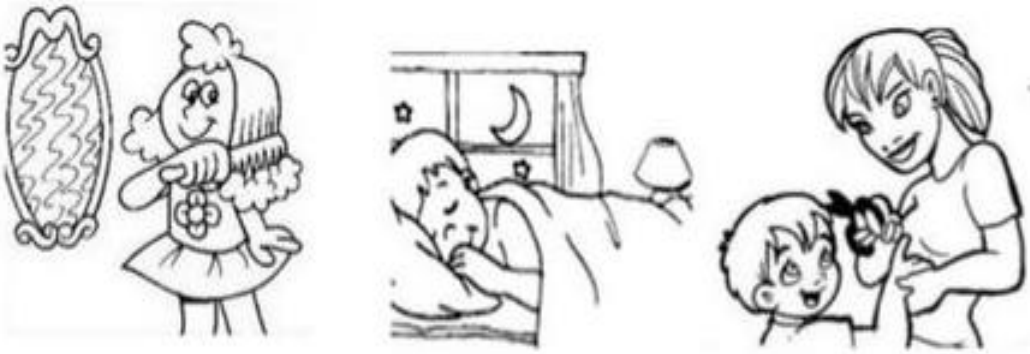

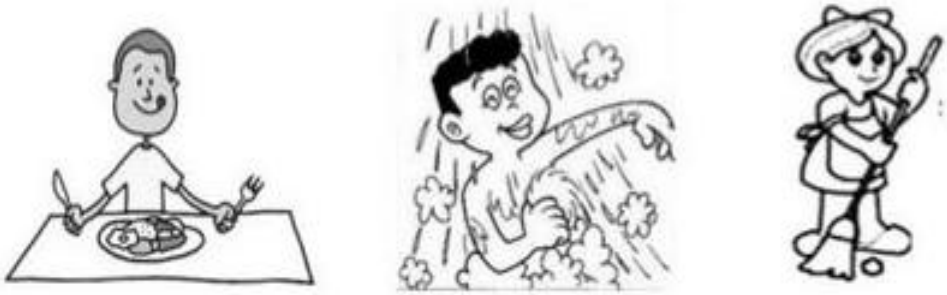

Colorear los hábitos de higiene.